Zahlen im 100er-Raum

Ergänze die Zeichnungen auf der rechten Seite.
Zeichne die Zahlen folgendermassen:

10 = 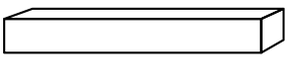 = |

10			13	
20			25	
30			37	
40			42	
50			56	
60			63	
70			74	
80			81	
90			93	
100		H		

Addieren im 100er-Raum

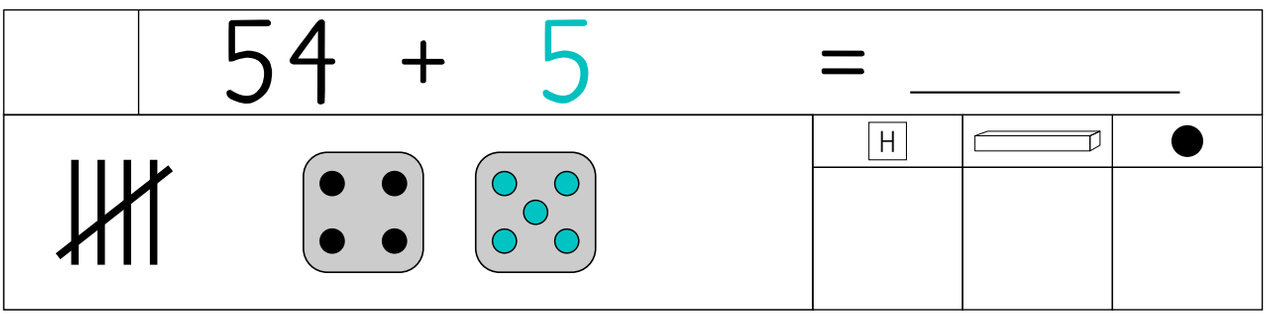

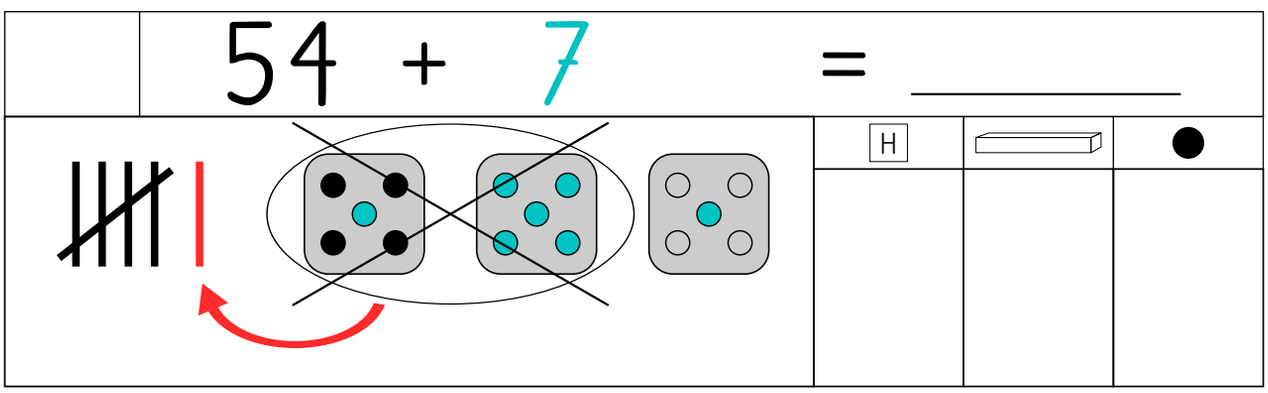

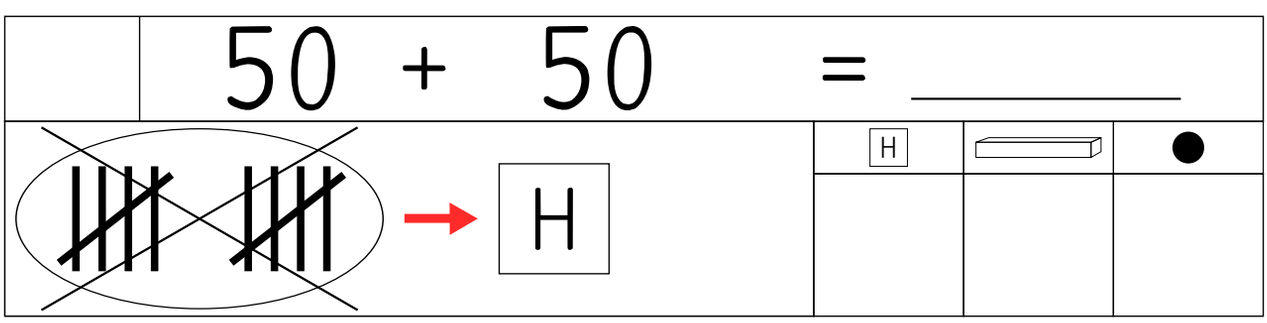

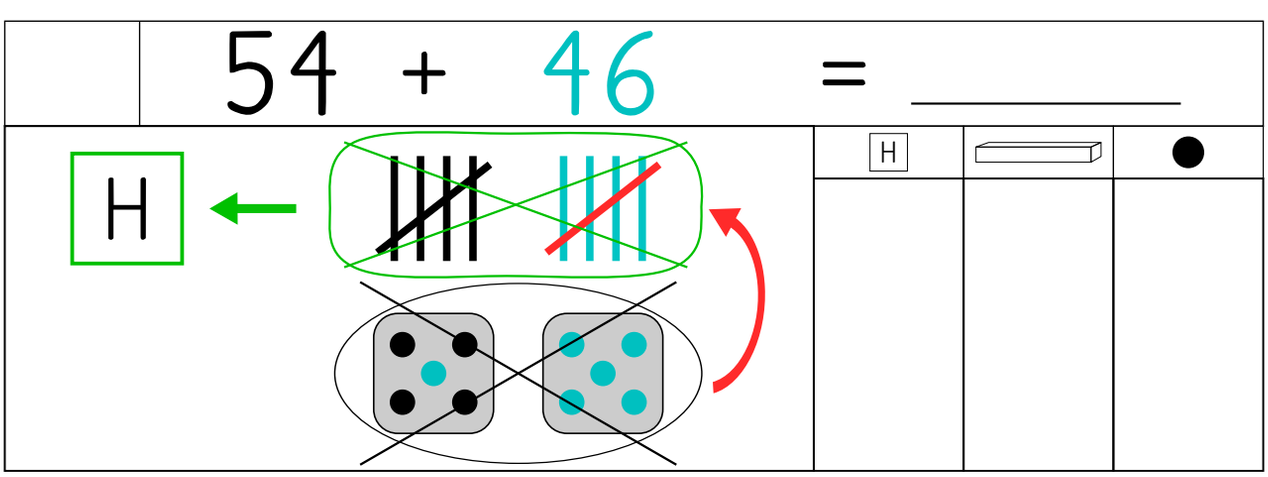

Betrachte die Beispiele und löse die Rechnungen:

Addieren im 100er-Raum - Protokollblatt

Trage hier deine Rechnungen ein. Zeichne die Zahlen. Arbeite mit verschiedenen Farben. Überlege, ob zu Zehnerstäbe in Würfelaugen wechseln musst.

	+	= _____		
		H		●

	+	= _____		
		H		●

	+	= _____		
		H		●

	+	= _____		
		H		●

Grosse Zahlen A

Welche Zahen sind hier dargestellt?

ZT	T	H	Z	E
ZT	T	H	Z	E

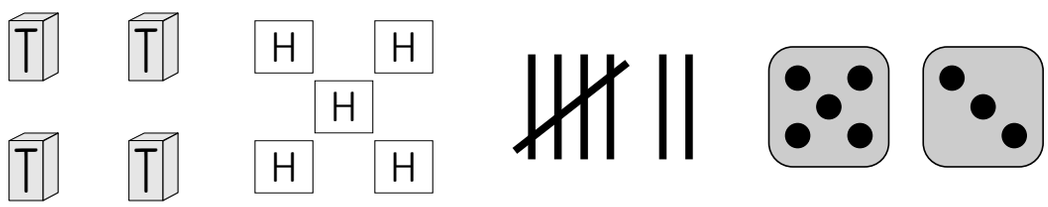

Dies ist die Zahl:

Achtung: Hier musst du zuerst noch tauschen!

ZT	T	H	Z	E
ZT	T	H	Z	E

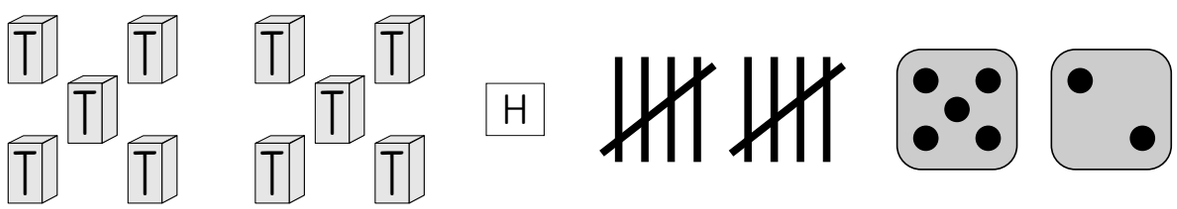

Dies ist die Zahl:

Achtung: Hier musst du zuerst noch tauschen!

ZT	T	H	Z	E
ZT	T	H	Z	E

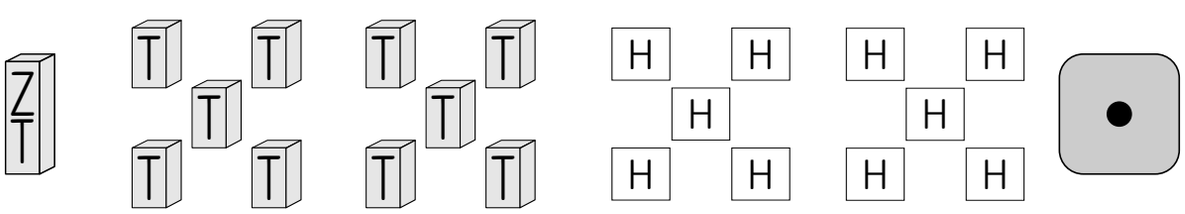

Dies ist die Zahl:

Grosse Zahlen B

Zeichne die Zahlen. Benutze die gelernte Darstellung.

	ZT	T	H	Z	E
	ZT	T	H	Z	E
3485					

	ZT	T	H	Z	E
	ZT	T	H	Z	E
4678					

	ZT	T	H	Z	E
	ZT	T	H	Z	E
21397					

Protokollblatt zu grossen Zahlen

	ZT	T	H	Z	E
	ZT	T	H	I	●

	ZT	T	H	Z	E
	ZT	T	H	I	●

	ZT	T	H	Z	E
	ZT	T	H	I	●

Addieren mit grossen Zahlen

Betrachte die Beispiele und löse die Rechnung.
Mit mehreren Farben siehst du es besser!

	ZT	T	H	Z	E
2178 + 1321 =					

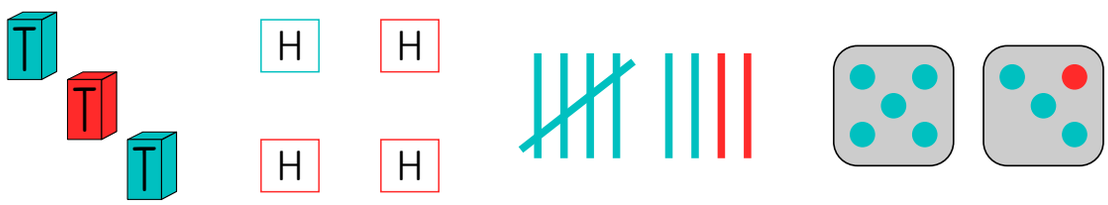

	ZT	T	H	Z	E
3657 + 1432 =					

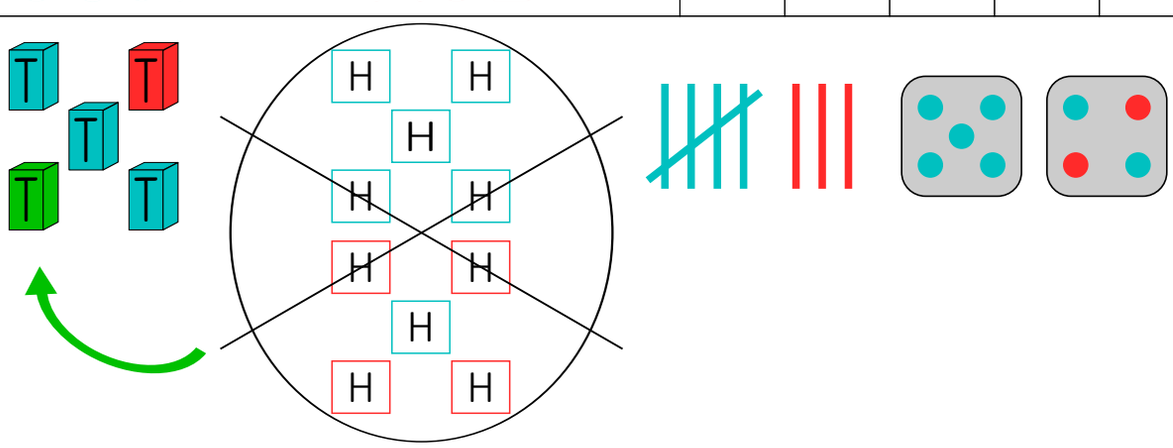

Protokollblatt - Plus oder Minus

Trage hier deine Rechnungen ein. Zeichne zuerst alle Zahlen.
Überlege erst dann, ob du noch etwas umtauschen musst.
Erst ganz am Schluss schreibst du auf, wie viel du von jeder Sorte hast.

		ZT	T	H	Z	E
		ZT	T	H	|	●
Nummer:	Rechnung:					

		ZT	T	H	Z	E
		ZT	T	H	|	●
Nummer:	Rechnung:					

		ZT	T	H	Z	E
		ZT	T	H	I	●
Nummer:	Rechnung:					

		ZT	T	H	Z	E
		ZT	T	H	I	●
Nummer:	Rechnung:					

		ZT	T	H	Z	E
		ZT	T	H	I	●
Nummer:	Rechnung:					